Name: _____ Datum: _____

Geometrie - rechter Winkel und parallele Geraden

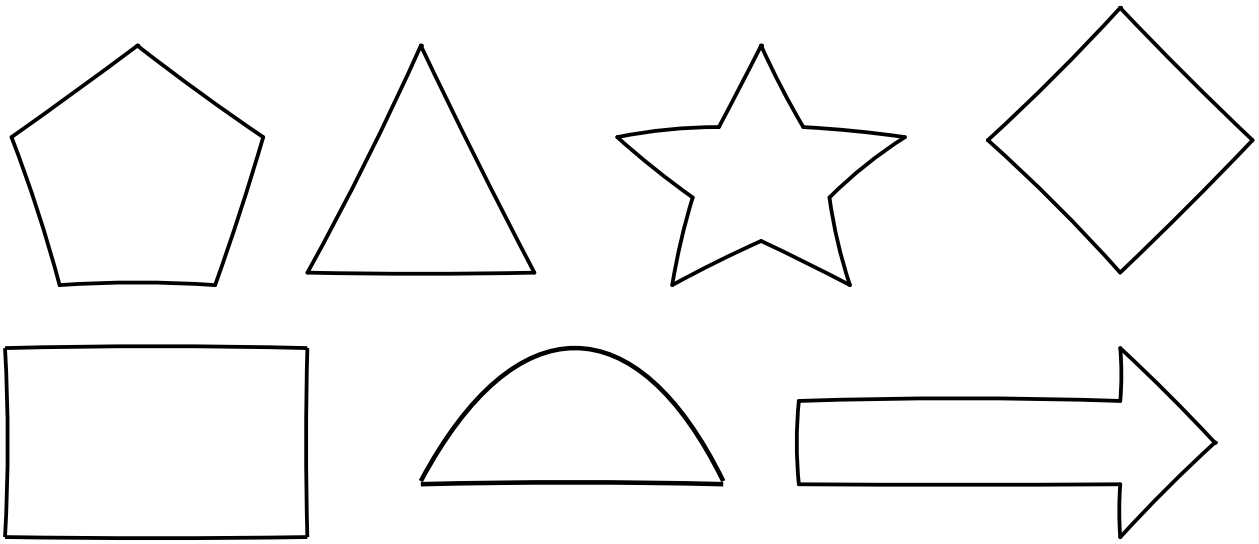

1 Finde alle rechten Winkel und zeichne sie ein.

2 Auch Zuhause verstecken sich jede Menge rechte Winkel. Wo kannst du sie finden?

3 Zeichne mit deinem Geodreieck mehrere Figuren in das Karofeld. Zeichne alle rechten Winkel ein.

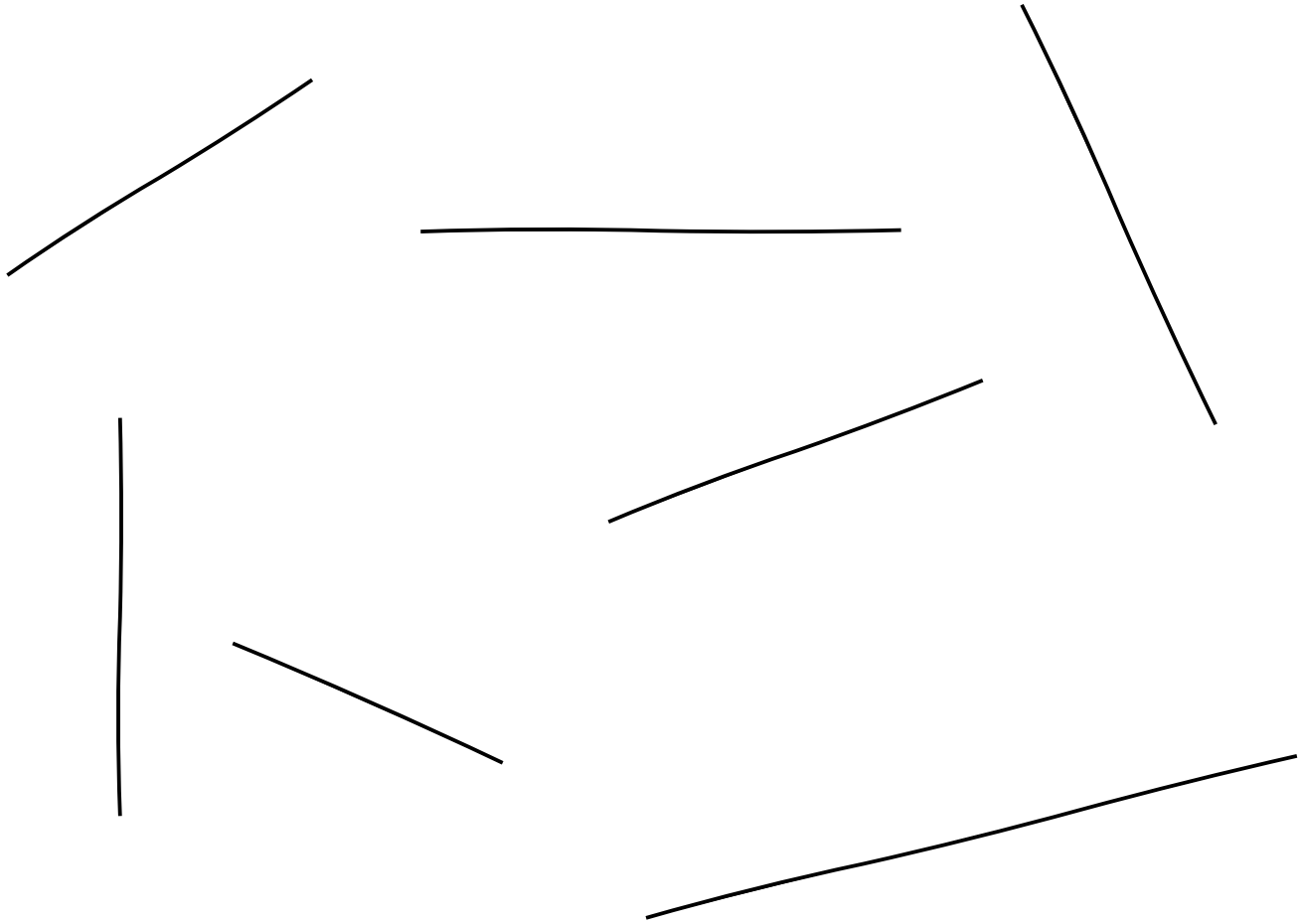

4 Zeichne zu jeder Geraden eine parallele Gerade. Der Abstand zwischen den Geraden soll 1cm groß sein.

5 Zeichne eine Gerade. Zeichne nun mindestens 10 parallele Geraden dazu. Die Abstände dürfen unterschiedlich groß sein.